Arbeitsblatt

28.07.2013

Kostenlos auf dw-aufgaben.de

Aufgaben-Quickname: 6515

Aufgabe 1

Welche beiden Figuren werden durch Drehung und Spiegelung gleich?

a) 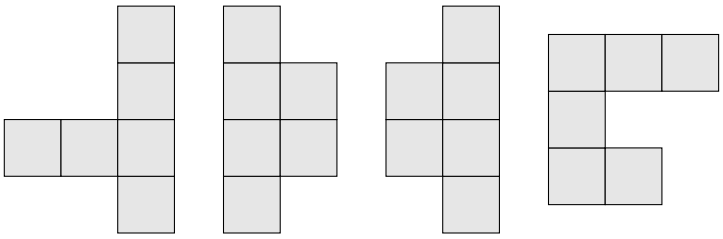

Aufgabe 2

Welche beiden Figuren werden durch Drehung und Spiegelung gleich?

a) 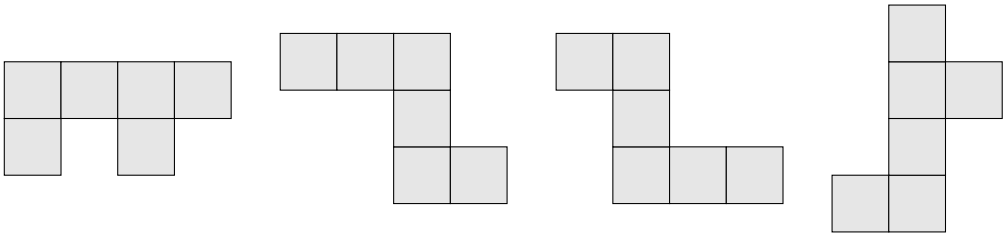

b) 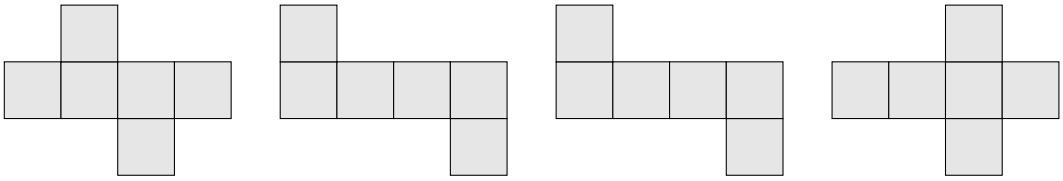

c) 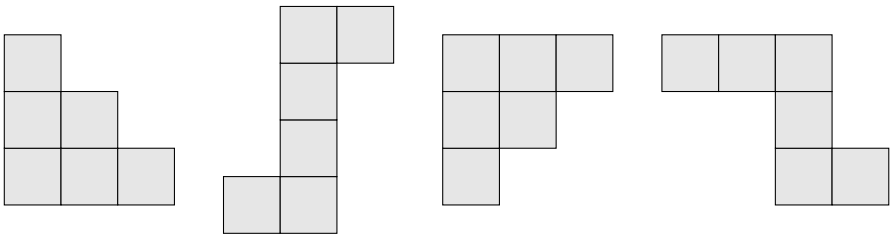

Aufgabe 3

Welche beiden Figuren werden durch Drehung und Spiegelung gleich?

a)

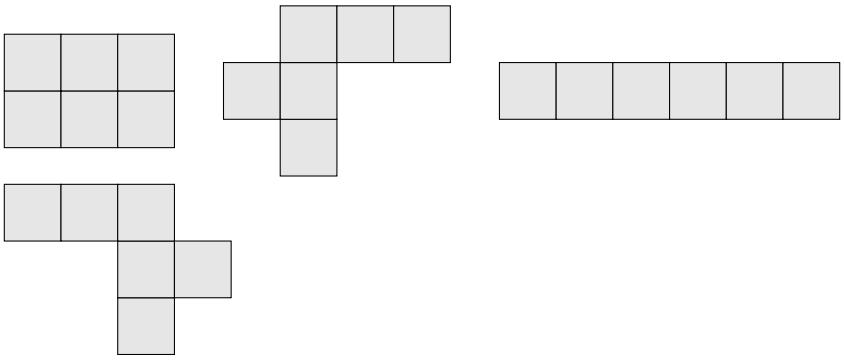

Aufgabe 4

Welche beiden Figuren werden durch Drehung und Spiegelung gleich?

a)

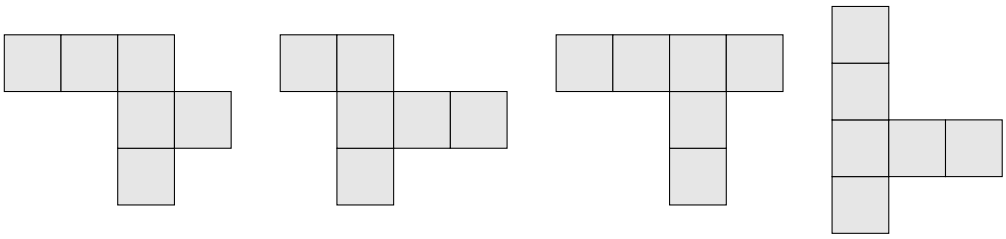

b)

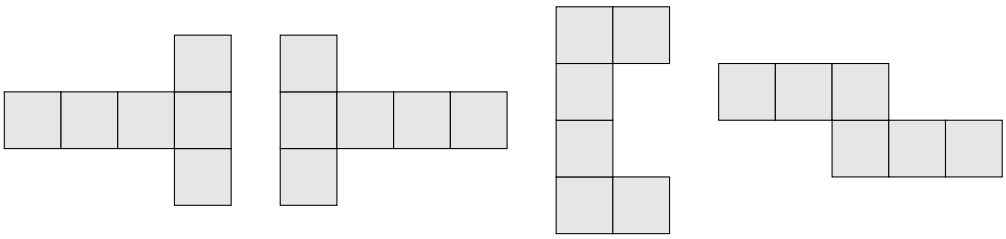

c)

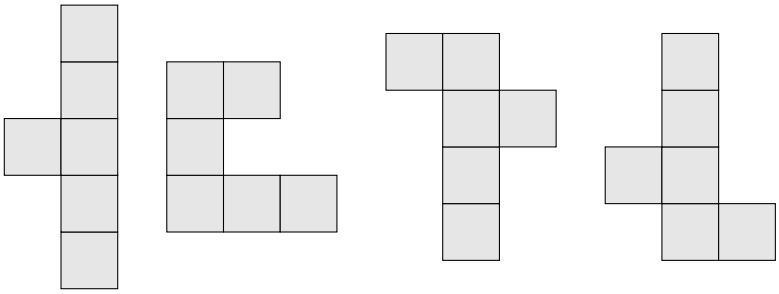

Viel Erfolg!