Arbeitsblatt

12.10.2017

Kostenlos auf dw-aufgaben.de

Aufgaben-Quickname: 5167

Aufgabe 1

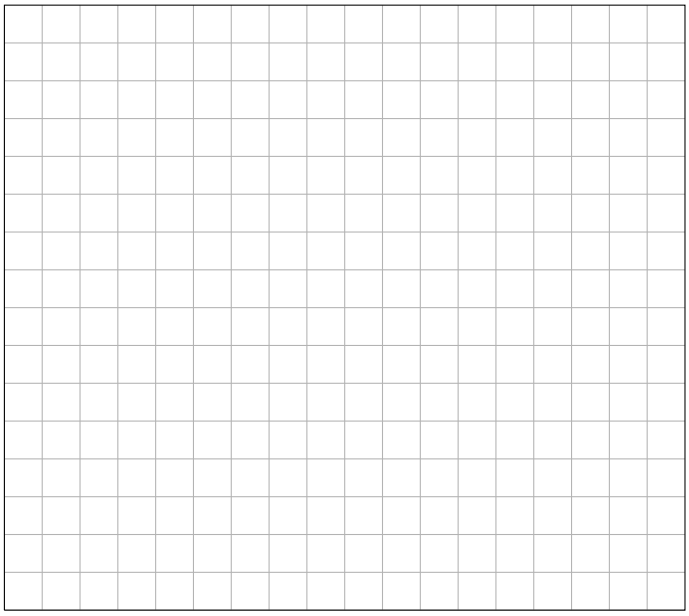

Zeichne ein Schrägbild der angegebenen Figur.

a) Eine Pyramide.

b) Ein Tetraeder.

c) Ein Prisma.

Aufgabe 2

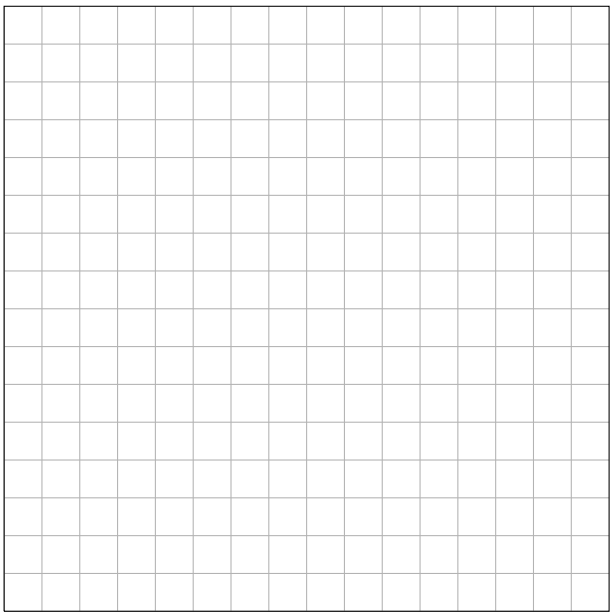

Zeichne ein Schrägbild der angegebenen Figur.

a) Eine Pyramide.

b) Einen Kegel.

c) Einen Zylinder.

d) Ein Prisma.

e) Einen Quader.

Aufgabe 3

Zeichne ein Schrägbild der angegebenen Figur.

a) Ein Tetraeder.

b) Einen Würfel.

c) Eine Pyramide.

d) Einen Zylinder.

e) Ein Prisma.

Aufgabe 4

Zeichne ein Schrägbild der angegebenen Figur.

a) Ein Prisma.

b) Einen Zylinder.

c) Einen Würfel.

Viel Erfolg!