

Arbeitsblatt

26.02.2015


Kostenlos auf dw-aufgaben.de

Aufgaben-Quickname: 7758


Aufgabe 1

Miss die Länge der Strecke auf einen Millimeter genau.

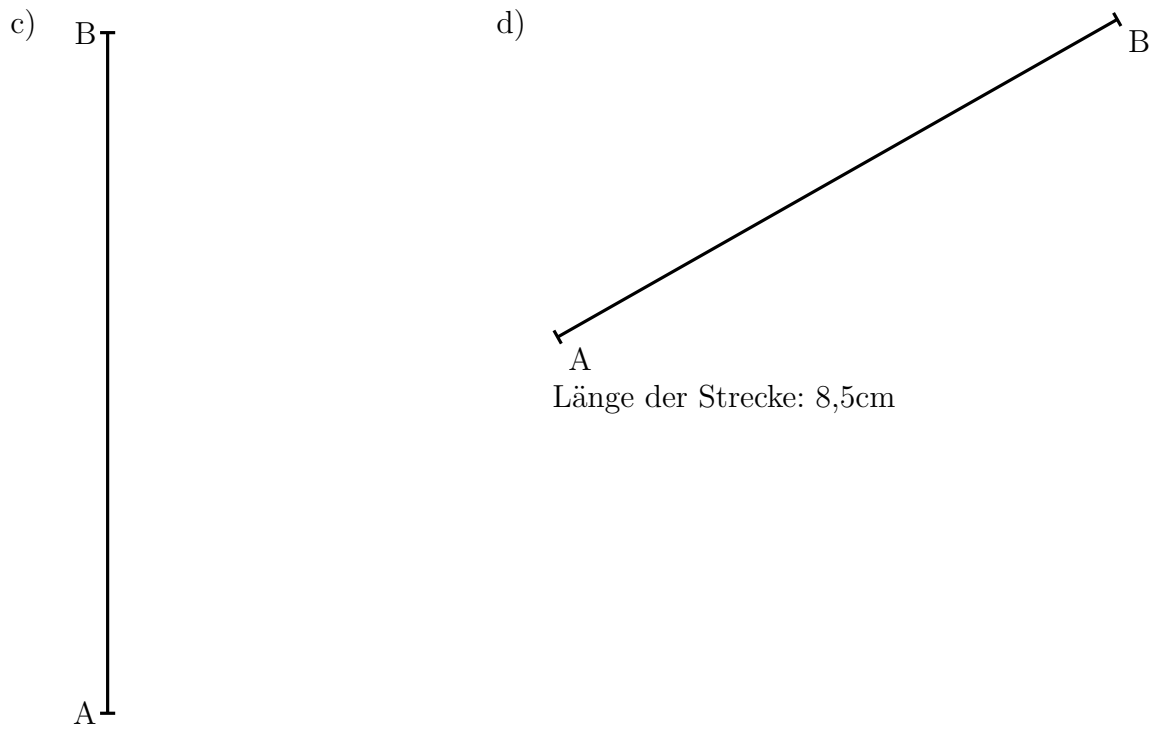
Quick:
7758



Länge der Strecke: 7,6cm



Länge der Strecke: 8,5cm




Länge der Strecke: 9cm

Länge der Strecke: 8,5cm

Aufgabe 2

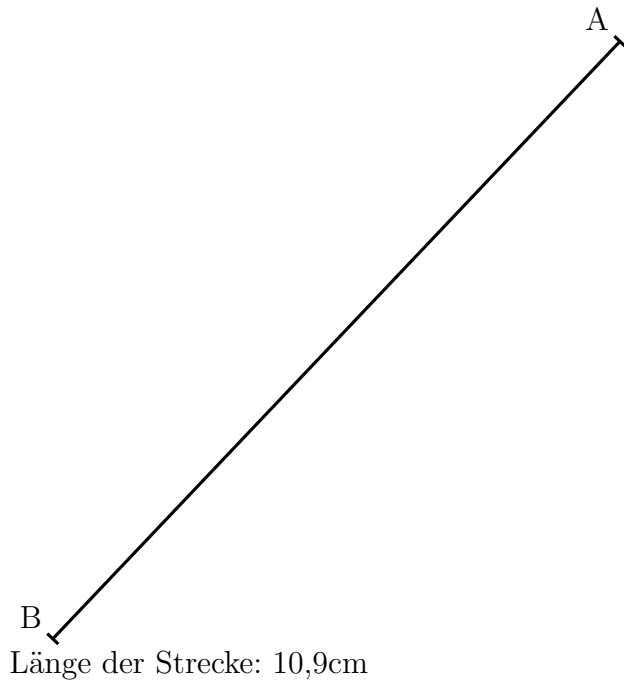
Miss die Länge der Strecke auf einen Millimeter genau.

Quick:
7758

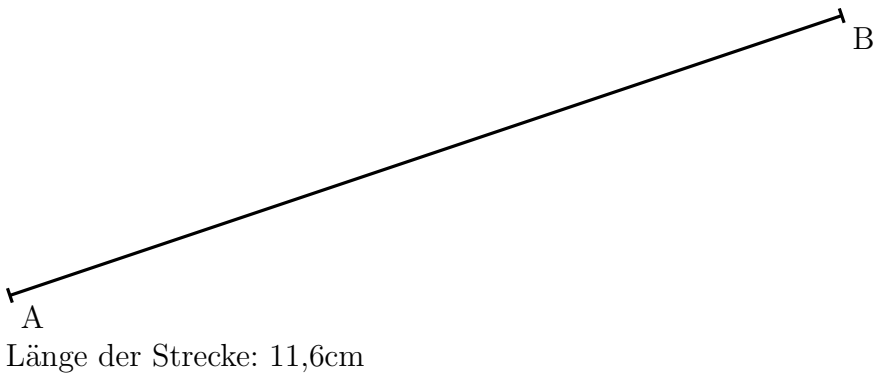


Länge der Strecke: 10,4cm

b)



c)



Aufgabe 3


Miss die Länge der Strecke auf einen Millimeter genau.

Quick:
7758

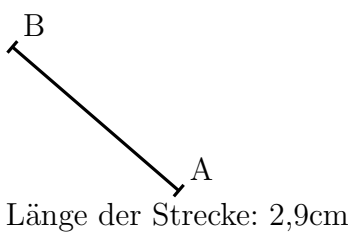
a)



b)

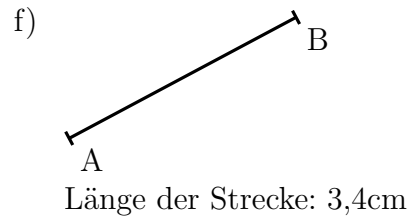
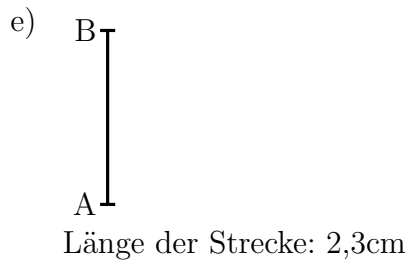


c)



d)

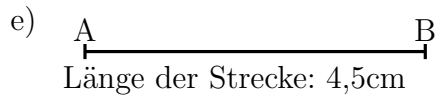




Aufgabe 4

Miss die Länge der Strecke auf einen Millimeter genau.

Quick:
7758



Viel Erfolg!