Arbeitsblatt

12.10.2017

Kostenlos auf dw-aufgaben.de

Aufgaben-Quickname: 5167

Aufgabe 1

Zeichne ein Schrägbild der angegebenen Figur.

a)

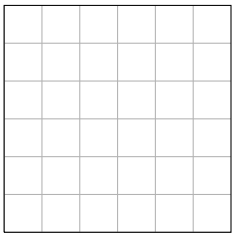

Einen Würfel.

b)

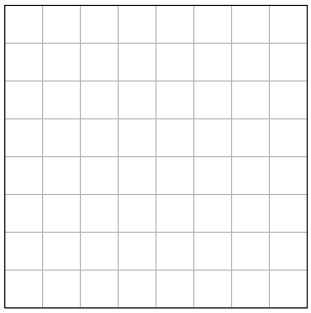

Einen Quader.

c)

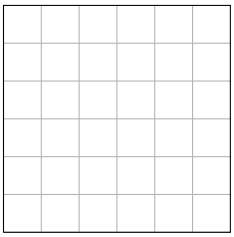

Eine Pyramide.

d)

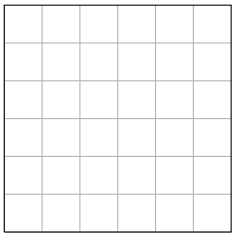

Einen Zylinder.

Aufgabe 2

Zeichne ein Schrägbild der angegebenen Figur.

a) Einen Würfel.

b) Ein Tetraeder.

c)

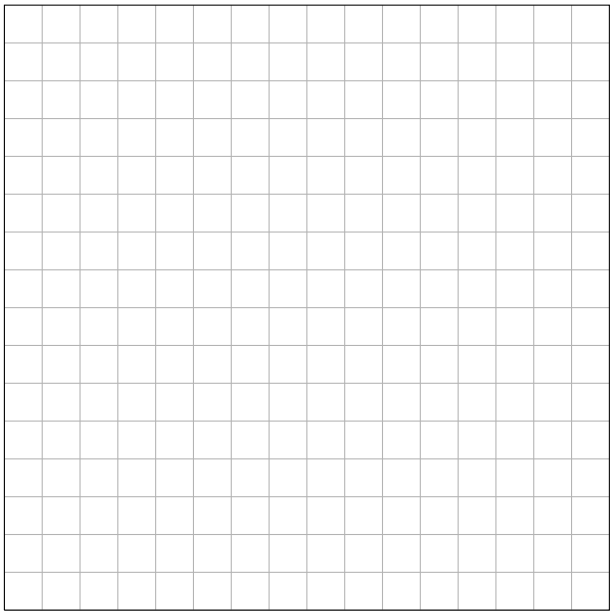

Einen Kegel.

Aufgabe 3

Zeichne ein Schrägbild der angegebenen Figur.

a)

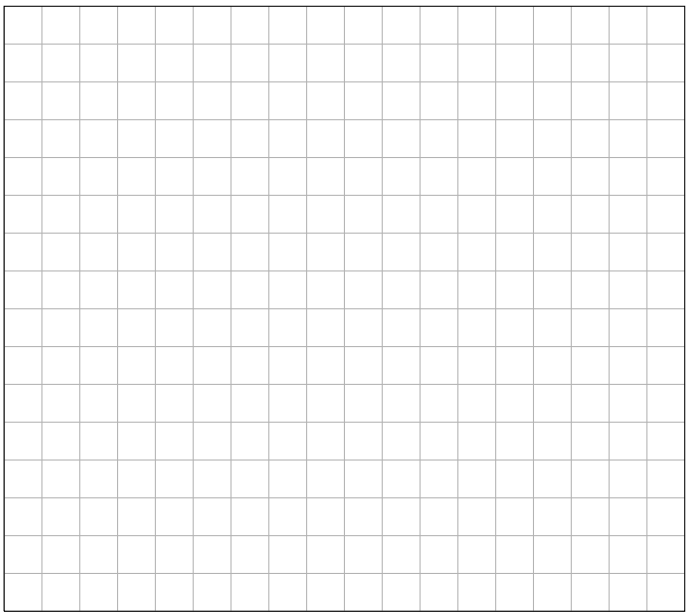

Ein Prisma.

b) Eine Pyramide.

c) Einen Würfel.

d) Einen Zylinder.

e) Ein Tetraeder.

Aufgabe 4

Zeichne ein Schrägbild der angegebenen Figur.

a) Ein Tetraeder.

b) Einen Würfel.

c) Einen Zylinder.

d) Eine Pyramide.

e) Ein Prisma.

Viel Erfolg!