Arbeitsblatt

12.10.2017

Kostenlos auf dw-aufgaben.de

Aufgaben-Quickname: 5167

Aufgabe 1

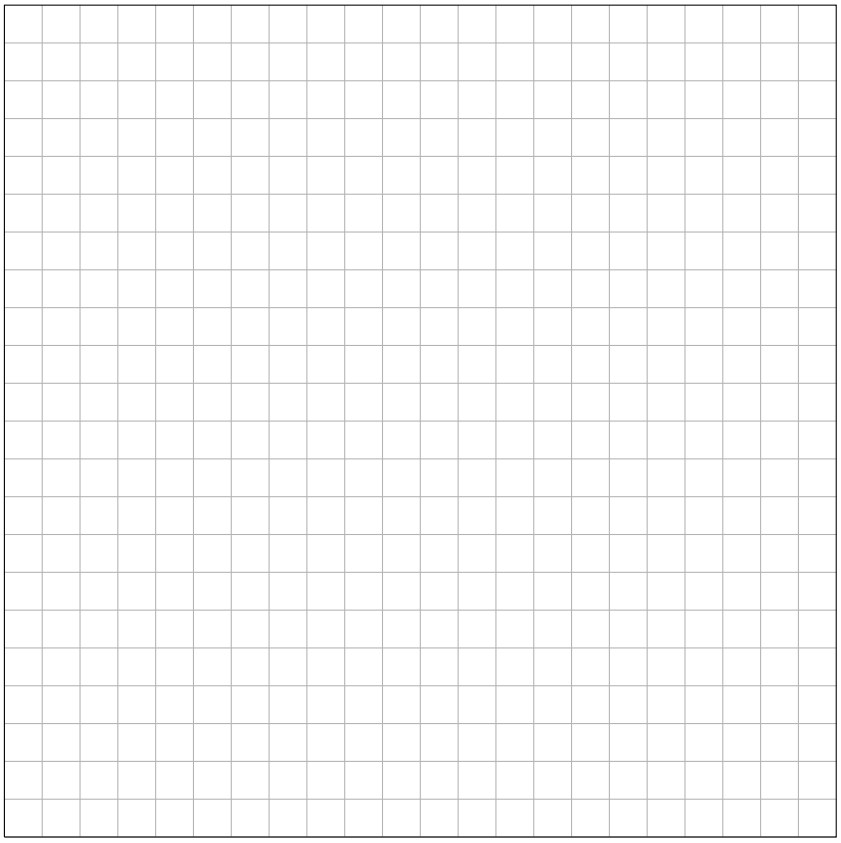

Zeichne ein Schrägbild der angegebenen Figur.

a) Ein Tetraeder.

b) Einen Quader.

c) Einen Kegel.

Aufgabe 2

Zeichne ein Schrägbild der angegebenen Figur.

a)

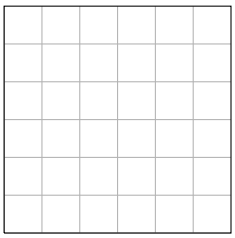

Eine Pyramide.

b)

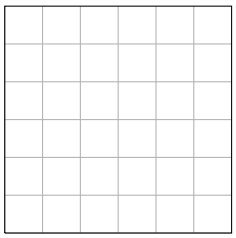

Einen Würfel.

c)

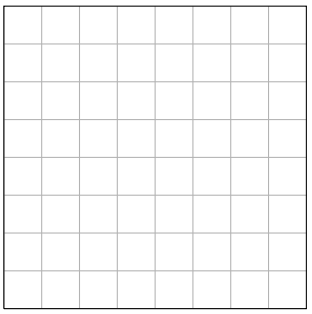

Einen Quader.

d)

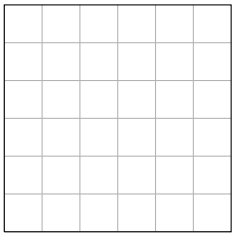

Einen Zylinder.

Aufgabe 3

Zeichne ein Schrägbild der angegebenen Figur.

a) Ein Tetraeder.

b) Einen Zylinder.

c)

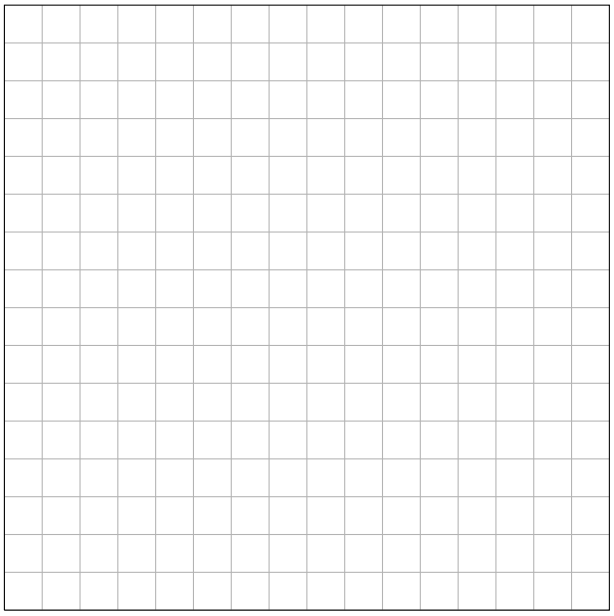

Einen Würfel.

Aufgabe 4

Zeichne ein Schrägbild der angegebenen Figur.

a)

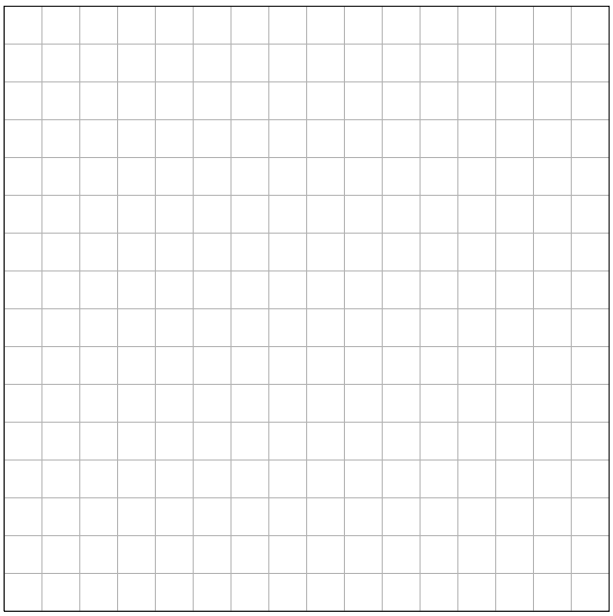

Einen Zylinder.

b) Ein Tetraeder.

c) Ein Prisma.

d) Einen Würfel.

e) Einen Quader.

Viel Erfolg!